Nom

Date

LA GEOMETRIE - LES BASES

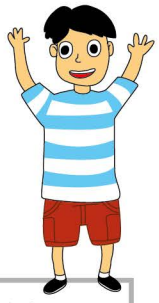

1. Complète le tableau sur les triangles et leurs propriétés.

Figures	Particularités	Nom de la figure
	1 angle droit	
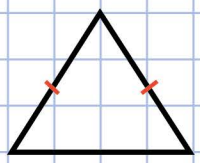		
		Triangle équilatéral

2. Complète le tableau.

Figures	Particularités	Nom de la figure
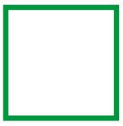	- 4 côtés égaux - 4 angles droits	Un carré
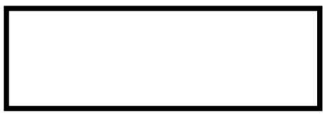		
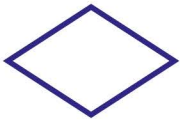		
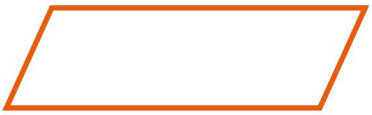		

© http://tizofun.com - Tous droits réservés.